PRE UPPER PRIMARY SCHOLARSHIP EXAMINATION (Std. 5th), MAY 2021

Seat No. | | | | | | | | | | | |

Set A

0 5 0 2

Paper No. II **Medium : English** **Time : 1:30 to 3:00**

Pages : 16 **Third Language and Intelligence Test** **Total Marks : 150**

Read the following instructions carefully before you answer the questions.

(1) This question paper contains **two** sections. In Section **I** there are **1** to **25** questions of Third Language and in Section **II** there are **26** to **75** questions of Intelligence Test. All **75** questions are compulsory.

(2) All questions carry **2** marks each.

(3) Time limit to solve the question paper is **90** minutes.

(4) Separate answer sheet is given to record the answers. Each question has been given four alternatives. Read them carefully. Select and shade the correct answer in the answer sheet.

Example :- If the correct alternative for Q. No. 6 is 2, then record your answer as follows :

Question No. **6** - ① ● ③ ④

(5) Answer recorded in any other form will not be considered. Such answer will be credited with 'Zero' mark. ✓① ②⊖ ●⊙ ④⊗

(6) Use blue or black ball pen to darken the circle. Circles darkened by pencil will not be credited.

(7) If more than one circles are darkened or overwriting is done, the answer will not be accepted.

(8) Answer once recorded can not be changed.

(9) The rough work is to be done in the space given under each page or on the last page of the question paper.

(10) The exam has limited time, in case you are not able to solve a question, kindly solve the next question. In the end if time permits you can try to solve the unsolved questions.

(11) If you find any question incomplete or with error, then do not ask anything to the Supervisor or Centre Incharge.

(12) For any error / mistake / objection issues, school or parents should not send written application to Block Education Officer or Education Officer. These error / mistake / objection issues should be register online through respective school login only.

(13) The error / mistake / objection issues should be register online within 10 - days from the publication of Interim answer key on MSCE website.

(14) Suggestion & decision of expert committee will be applicable on printing or any other mistake in question paper.

विभाग - I

मराठी

प्रश्न 01 ते 03 साठी सूचना : खालील उतारा काळजीपूर्वक वाचा व त्याखालील प्रश्नांच्या उत्तरांचा योग्य पर्याय निवडा :

एका सुंदर नदीकाठी ऋषीमुनींचा आश्रम होता. आश्रमात अनेक विद्यार्थी गुरुंजवळ वेदाध्ययन करत असत. दररोज सकाळी गुरुंच्या पर्णकुटीतून स्वाहा स्वाहाचा घोष ऐकू येत असे. त्याचबरोबर आंतरिक पापांना धुणाऱ्या सुवासिक धुरांची वलये आकाशात जाताना दिसत असत. रोज सकाळी आश्रमातल्या वृक्षांवर झोके घेणाऱ्या पक्ष्यांच्या किलबिलाटानी आश्रमाचा आसमंत भरून जात असे. रोज सकाळी काही शिष्य वेदोच्चार करत असत तर काही वृक्षांना पाणी घालत असत. काही शिष्य अर्ध्य देण्यासाठी फुले वेचत असत. काही आश्रमातले रस्ते साफ करत असत. कोणी एखादा झाडाच्या फांदीवर कपडे वाळत घालताना दिसे. दुसरा एखादा वृक्षांच्या सावलीत ध्यानमग्न झालेला दिसे. रोज सकाळी ऋषीपत्नी पर्णकुटीच्या पडवीत बसून पाडसांना दर्भ व दुर्वांचा चारा भरवत असत. ती पाडसेही तिथे मजेत बागडत असत.

01. आश्रमाचा परिसर कोणत्या आवाजाने भरून जात असे?
(1) झऱ्याची झुळझुळ
(2) गाईचे हंबरणे
(3) पक्ष्यांची किलबिल
(4) लाटांची सळसळ

02. आश्रमातील शिष्य कोणती गोष्ट करताना दिसत नाहीत?
(1) फुले गोळा करताना
(2) झाडांना पाणी घालताना
(3) वेदांचा उच्चार करताना
(4) कपडे धुवत असताना

03. सकाळी ऋषींची पत्नी काय करत असे?
(1) वासरांना चारा भरवत असे
(2) गाईंची धार काढत असे
(3) सडासारवण करत असे
(4) झाडाखाली बसून ध्यान करत असे

SPACE FOR ROUGH WORK

प्रश्न 04 ते 06 साठी सूचना : पुढील कविता काळजीपूर्वक वाचा. त्यावर आधारित विचारलेल्या प्रश्नांच्या उत्तरांचा पर्याय निवडा.

हिरव्यागार माळावर कोण उभे जोडुनि कर।
आसमंत हा भरून जाई ऐकू येती मंजूळ स्वर।।

डोंगराआडून दिनकर येतो दाखवित चेहरा।
देतो संदेश आलो मी, नैराश्य सारे तुम्ही विसरा।।

झुळझुळ वाहे निर्मल जल कोसळिती शुभ्र झरे।
'जीवन देणे कामच माझे' सरिताला हे नित्य स्मरे।।

प्राजक्ताचा सडा पसरला गंधित झाला वारा।
मोह तयाचा पडतो मना, गोळा करु तो दोन्ही करा।।

मोहमयी हे रुप सृष्टीचे रोज रोज दिसे आम्हां।
पुन्हा अनुभवाया हे चित्र; वाट पाहतो दिवस नवा।।

04. कवितेत आलेले वर्णन कोणत्या वेळचे आहे?
(1) रात्र (2) दुपार
(3) सकाळ (4) संध्याकाळ

05. 'वारा' कोणामुळे सुगंधित झाला?
(1) झऱ्याच्या कोसळण्याने (2) पारिजातकांच्या फुलांमुळे
(3) मंजूळ स्वरांमुळे (4) सूर्याच्या उगवण्याने

06. खालील कोणती शब्दांची जोडी कवितेतील वर्णनानुसार चुकीची आहे?
(1) निर्मल जल (2) हिरवागार माळ
(3) नवा दिवस (4) शुभ्र धारा

07. 'युद्ध' या शब्दाला पुढीलपैकी कोणता समानार्थी शब्द नाही?
(1) लढा (2) समर
(3) संग्राम (4) समीर

SPACE FOR ROUGH WORK

08. पुढील वाक्यातील अधोरेखित शब्दाचा विरुद्धार्थी शब्द निवडा.
आम्ही सहलीमध्ये प्राचीन स्थळांना भेटी दिल्या.

(1) पौराणिक (2) अर्वाचीन
(3) प्रसिद्ध (4) पुरातन

09. 'डोंगरून पोखरून तयार केलेला रस्ता' या शब्दसमुहाबद्दल शब्द निवडा.

(1) लेणी (2) कोठार
(3) बोगदा (4) बुरुज

10. 'किण्किण्' हा ध्वनीदर्शक शब्द कोणत्या नामाशी संबंधित आहे?

(1) बांगडी (2) घुंगरू
(3) नाणी (4) ढोलकी

11. जसा फुलझाडांचा ताटवा तसा किल्ल्यांचा _____ योग्य समूहदर्शक शब्द निवडा.

(1) ढीग (2) गुच्छ
(3) जुडगा (4) दुर्ग

12. 'प्राणी व त्यांची घरे' यानुसार बरोबर असणारी जोडी निवडा.

(1) ससा-ढोली (2) साप-बीळ
(3) वाघ-पागा (4) अस्वल-अंबारखाना

13. 'वाक्प्रचार व त्यांचा अर्थ' यानुसार चुकीची जोडी निवडा.

(1) हुश्श करणे - मोकळा श्वास घणे. (2) कावरीबावरी होणे - गोंधळूण जाणे.
(3) मग्न असणे - रमून जाणे. (4) कांगावा करणे - विनवणी करणे.

SPACE FOR ROUGH WORK

14. चौकटीतील अक्षरांपासून एक म्हण तयार होते. त्या म्हणीतील उजीवीकडून सातवे अक्षर कोणते?

का	ळ	गा	क
ला	खे	वा	त
व	सा	ळ	सा

(1) सा (2) गा
(3) वा (4) ळ

15. 'गोविंदरावांनी कष्टाने माया गोळा केली तरीही त्यांच्या हृदयात अपार माया होती.' या वाक्यातील अधोरेखित शब्दाचा अर्थ निवडा.

(1) जिव्हाळा (2) दौलत
(3) मुलगी (4) द्वेष

16. पुढीलपैकी कोणत्या पर्यायातील शब्द हा 'जोडशब्द' नाही?

(1) आमराई (2) ऊनसावली
(3) भांडणतंटा (4) मीठभाकर

17. 'त, आ, रू, म्र' या चार अक्षरांपासून तयार होणाऱ्या अर्थपूर्ण शब्दातील तिसऱ्या व चौथ्या क्रमाकांच्या अक्षरांपासून तयार होणाऱ्या शब्दाचा समानार्थी शब्द निवडा.

(1) वेल (2) आंबा
(3) पक्षी (4) वृक्ष

18. पुढील शब्दसमूहाचा अर्थ पूर्ण होण्यासाठी योग्य क्रियापदाचे रूप निवडा.
मी उड्या मारत उंच कड्यावरून वेगाने _____.

(1) कोसळतात (2) पडतात
(3) कोसळते (4) पडणे

SPACE FOR ROUGH WORK

19. पुढील वाक्यात एकूण किती नामे आलेली आहेत?
पावसाचा आवाज कमी होताच मारियाने खिडकी उघडली.
(1) तीन (2) चार
(3) पाच (4) दोन

20. विरुद्धलिंगी शब्दांच्या जोड्या दिल्या आहेत. त्यापैकी चुकीची जोडी निवडा.
(1) श्रीमान-श्रीमती (2) उंट-सांडणी
(3) बालक-बालके (4) बोका-भाटी

21. पुढीलपैकी कोणत्या शब्दांचे अनेकवचन करताना त्या शब्दामध्ये बदल होईल?
(1) फूल (2) रंग
(3) पक्षी (4) पर्वत

22. ''सांग बरं, याचा कोणता डोळा अधू आहे, डावा की उजवा''
वरील वाक्यात कोणते विरामचिन्ह द्यावयाचे राहिले आहे?
(1) स्वल्पविराम (2) पूर्णविराम
(3) प्रश्नचिन्ह (4) उद्‌गारचिन्ह

23. पुढीलपैकी अशुद्ध शब्द कोणता?
(1) शीरखुर्मा (2) निरिक्षण
(3) कुलूप (4) प्रदूषण

24. जे का रंजले गांजले। त्यासी म्हणे जो आपुले।।
ही अभंगवाणी कोणी लिहिली आहे?
(1) संत तुकाराम (2) संत एकनाथ
(3) संत ज्ञानेश्वर (4) संत नामदेव

25. कविता व त्यांचे कवी यानुसार चुकीची जोडी निवडा.
(1) डराव डराव! - ग. ह. पाटील (2) बैलपोळा - धोंडीराम राजपूत
(3) पतंग - अ. ज्ञा. पुराणिक (4) छोटेसे बहीणभाऊ - निलम माणगावे

SPACE FOR ROUGH WORK

SECTION - II

INTELLIGENCE TEST

26. In the word 'EXTRAORDINARY', which is the letter at the 4th place to the right of the letter 'O'?
(1) X (2) A
(3) T (4) N

Q. 27 to Q. 31 Direction : Find the odd term.

27. (1) Moon (2) Mars
(3) Jupiter (4) Saturn

28. (1) 9 (2) 65
(3) 26 (4) 126

29. (1) 386 (2) 264
(3) 275 (4) 495

30. (1) Millenium (2) Second
(3) Century (4) Light year

31.

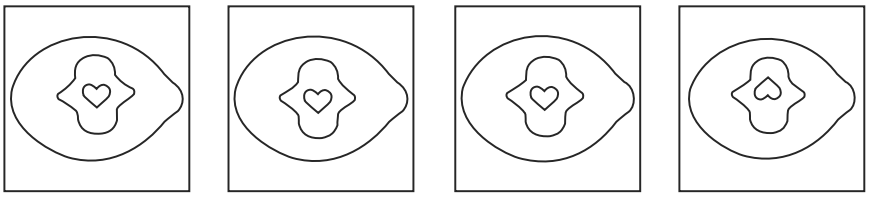

(1) (2) (3) (4)

32. In the letter series "V, M, E, T, R, L, M, E, S, O, L, M, E, T, S, Q, V, M, E, O, L", how many times M is preceded by E and is immediately followed by T?
(1) 3 (2) 2
(3) 4 (4) 1

33. Find the correct alternative to replace the question mark in the series given below.
4, 7, 13, 25, 49, ?
(1) 59 (2) 95
(3) 97 (4) 69

SPACE FOR ROUGH WORK

ABCDE	FGHIJ	KLMNO	PQRST	UVWXY

34.

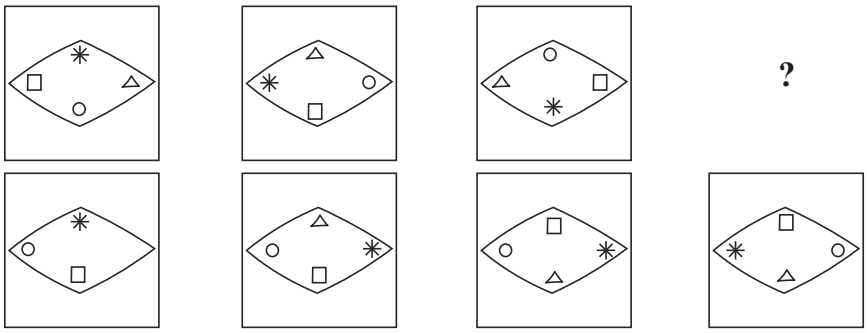

In the given figures there is a particular sequence. Identify the sequence and find the figure which will replace the question mark.

(1) (2) (3) (4)

35. **6, 8, 7, 3, 5, 9, 4, 2, 1**

In the number series by how much is the sum of prime numbers is more or less than the sum of composite numbers?

(1) More by 10 (2) Less by 10 (3) Less by 9 (4) More by 9

Q. 36 and Q. 37 : Direction : Find out the mirror image of each of the following question figure from the alternatives given.

36.

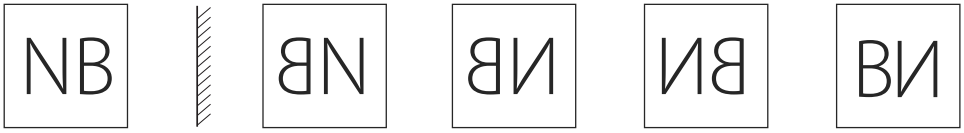

Question Figure

Answer Figure

(1) (2) (3) (4)

37.

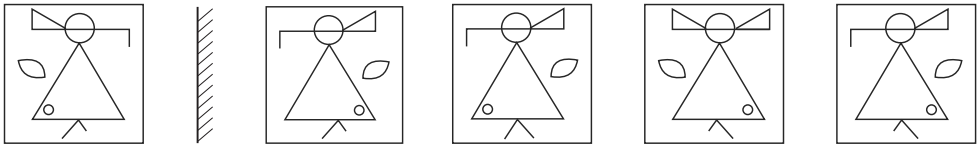

Question Figure

Answer Figure

(1) (2) (3) (4)

38. In the given alphabetical series, which group of letters will occur at the place of question mark?

—?— M N —?— N M M —?— M N M —?— N —?— N

(1) MMNMM (2) MNMNM (3) MMNMN (4) MNMMM

SPACE FOR ROUGH WORK

A B C D E	F G H I J	K L M N O	P Q R S T	U V W X Y

Q. 39 and Q. 40 : Direction : In each question a problem figure is held vertical above water surface. Identify its water reflection and select the correct alternative.

39.

Question Figure

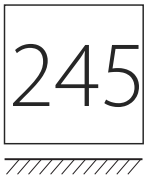

Answer Figure

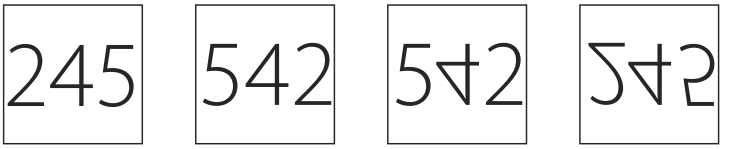

(1) (2) (3) (4)

40.

Question Figure

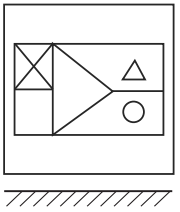

Answer Figure

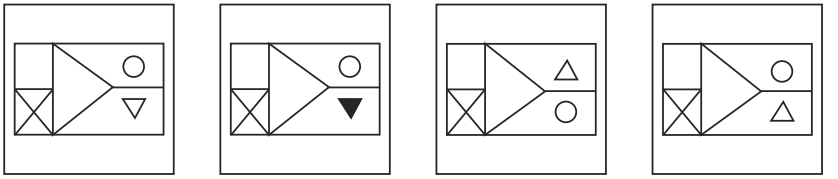

(1) (2) (3) (4)

41. Find the correct alternative to replace the question mark in the given number series.

13, 15, 19, 27, ?

(1) 35 (2) 27

(3) 32 (4) 30

42.

ABCDE FGHIJ KLMNO PQRST UVWXY

In the given alphabetical series, write the left adjacent letter, of the letter which is at seventh place from the right end?

(1) E (2) T

(3) R (4) Y

Q. 43 to Q. 47 : Direction : In the following questions, first pair has same relationship between first two terms. The same relation holds true for the second pair. Identify the relation and select the correct alternative.

43. Bhakri : Jowar :: Butter : ?

(1) Sugar cane (2) Raw Mango

(3) Milk (4) Bajra

SPACE FOR ROUGH WORK

ABCDE	FGHIJ	KLMNO	PQRST	UVWXY

44. 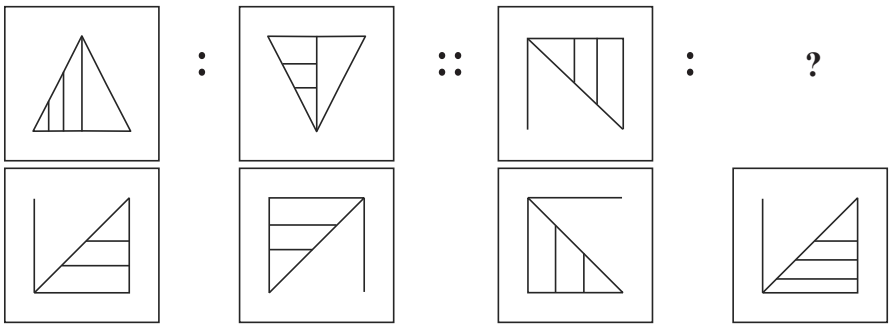

(1) (2) (3) (4)

45. 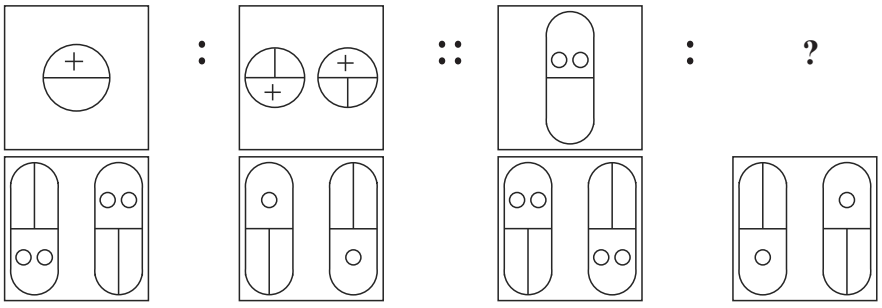

(1) (2) (3) (4)

46. 4 : 18 :: 6 :: ?
(1) 19 (2) 22
(3) 18 (4) 27

47. 26 : 38 :: 48 : ?
(1) 52 (2) 80
(3) 48 (4) 64

48. Find the odd term in the given series.
3, 4, 6, 10, 22, 34
(1) 6 (2) 10
(3) 22 (4) 34

49. Swati is eight years older than Kranti. The sum of the present ages of both the girls is 44. Find the age of Swati eight years before?
(1) 52 (2) 36
(3) 34 (4) 18

SPACE FOR ROUGH WORK

ABCDE	FGHIJ	KLMNO	PQRST	UVWXY

50. If Rat is called Cat, Cat is called Donkey, Donkey is called Dog, Dog is called Deer, Deer is called Human, Human is called Rabbit, Rabbit is called Calf then who is the most intelligent animal among them?

(1) Human (2) Calf
(3) Rabbit (4) Dog

Q. 51 and Q. 52 : Direction : Find out the figure which exactly matches with the question figure from the four alternative figures given below.

51.

Question Figure

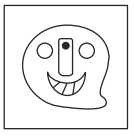

Answer Figure

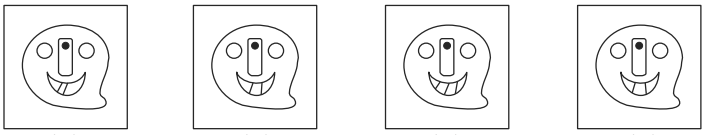

(1) (2) (3) (4)

52.

Question Figure

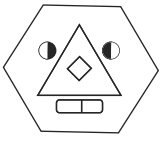

Answer Figure

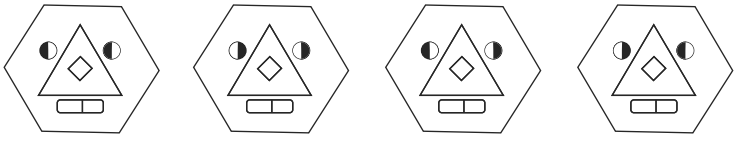

(1) (2) (3) (4)

53. In a shop, there are few sacks of Wheat, Jowar, Bajra, Tur, Sugar. The number of sacks of Sugar is twice the total of all other sacks. All other sacks of grains are equal i.e. each of 12. Find out the total number of sacks in the shop?

(1) 60 (2) 144
(3) 96 (4) 180

54.

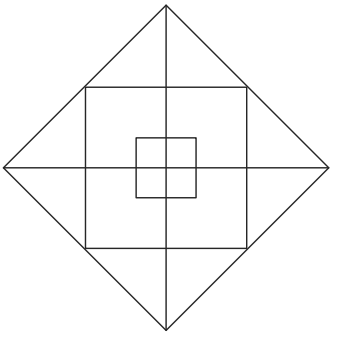

Find out the total numbers of squares present in the given figure.

(1) 8
(2) 9
(3) 11
(4) 12

SPACE FOR ROUGH WORK

ABCDE	FGHIJ	KLMNO	PQRST	UVWXY

Q. 55 to Q. 59 : Direction : In each of the following questions three words are given with some common relation. So their group is formed. Select a word from the alternatives given which has the same common feature of the given group.

55. Sugar, Salt, Washing soda, _____

(1) Alum powder (2) Turmeric powder

(3) Oil (4) Sand

56. Onion, Garlic, Potato, _____

(1) Sweet potato (2) Radish

(3) Beet root (4) Ginger

57.

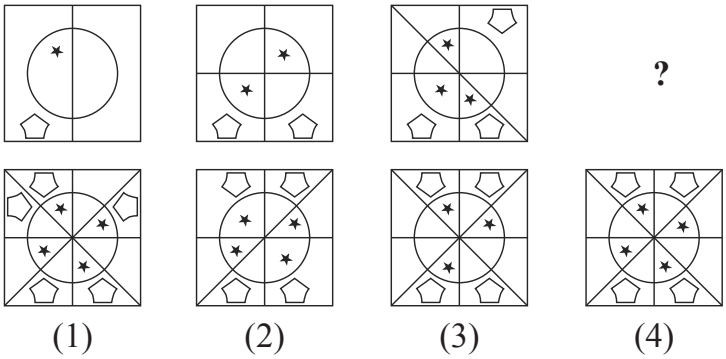

58.

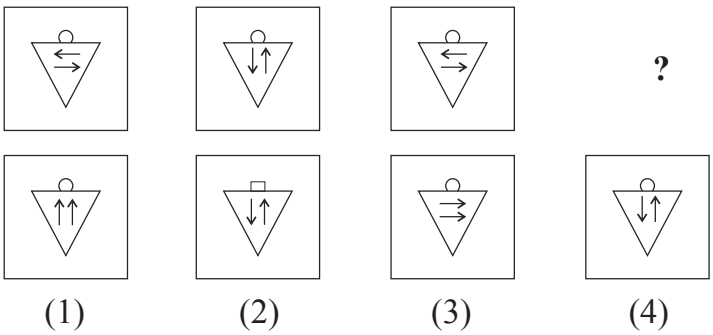

59. 3412, 4520, 2510, _____

(1) 1234 (2) 2020

(3) 5402 (4) 4416

SPACE FOR ROUGH WORK

60.

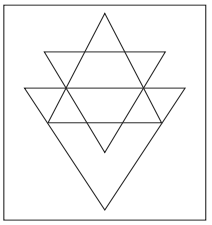

Find out the number of triangles in the given figure.

(1) 14 (2) 11
(3) 10 (4) 13

61. John and Mois are standing in a row. John is at 17th place from the beginning and 8th from back. On the other hand Mois is 6th from the beginning then what will be his position from back?
(1) 24 (2) 19
(3) 18 (4) 17

62. Rashid is standing facing North East. He turned to his left 3 times in right angles. Which of the following directions will he there to his right?
(1) South West (2) North West
(3) North (4) North East

Q. 63 and Q. 64 : Direction : In the code language few numbers are denoted using symbols. Study them and find the correct alternative.

Numbers	0	1	2	3	4	5	6	7	8	9
Symbols	+	★	○	▭	●	∇	×	‖	@	Δ

63. Δ Subtract ▭ Multiply + Add ×
(1) 12 (2) 15
(3) 6 (4) 9

64. ∇ Add ‖ Subtract Δ Divide ▭
(1) 9 (2) 8
(3) 2 (4) 6

SPACE FOR ROUGH WORK

65.

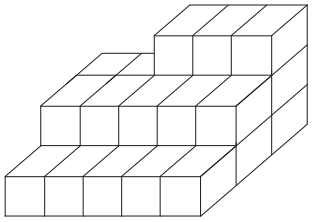

In the given figure, how many cubical boxes are there?

(1) 13
(2) 28
(3) 18
(4) 23

66. In the year 2017. Republic day was on Wednesday then in the same year Dr. Babasaheb Ambedkar Jayanti was on which day?
(1) Saturday (2) Sunday
(3) Thursday (4) Friday

67.

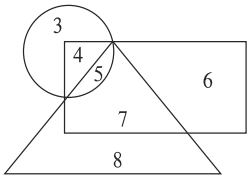

Observe the venn diagram carefully and choose the correct answer from the alternatives for the questions given below.

What will be the difference between the sum of numbers that are only in rectangle and triangle to that of the numbers only in circle and rectangle?
(1) 23 (2) 5
(3) 6 (4) 2

68.

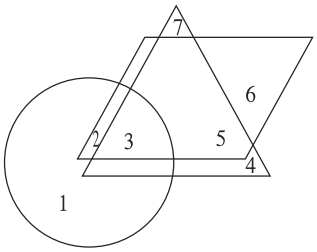

The given figure shows the number of musicians in triangle, singers in rectangle and actors in circle. Observe the figure and answer the questions.
Find the number of people who are singers as well as musicians and actors?

(1) 3
(2) 4
(3) 5
(4) 2

69. 1st February 2016 was Monday. What was the day on 1st February 2010?
(1) Monday (2) Tuesday
(3) Thursday (4) Friday

SPACE FOR ROUGH WORK

ABCDE	FGHIJ	KLMNO	PQRST	UVWXY

70. Select the number to replace the question mark.

4	14	49
9	18	36
16	?	25

(1) 18 (2) 15
(3) 30 (4) 20

71. In a code language CAP = 341, PAN = 417, RAN = 197 is written like this. In the same language how will be the word CAR written?
(1) 917 (2) 391
(3) 471 (4) 734

72. In a code language 246 is written as 82448. How will 579 be written in the same code language?
(1) 305690 (2) 356399
(3) 355699 (4) 356345

73.

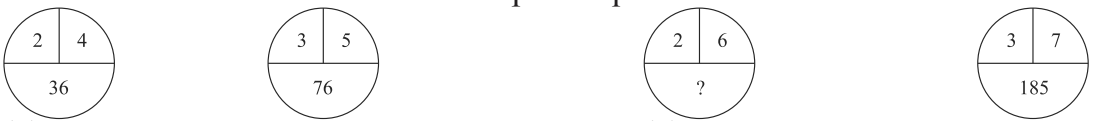

Select the correct alternative to replace question mark.

(1) 64 (2) 152
(3) 224 (4) 112

74. Grampanchayat has appealed the local people to contribute in the 'Jalyukta Shivaar' scheme. In this situation which action will be appropriate for Atharva?
(1) Atharva will plan for an outing with family.
(2) Atharva will understand the importance of the scheme and will happily contribute.
(3) Atharva will tell people about the drawbacks of the scheme.
(4) Atharva will give excuse for an important work and will stay at home.

75. While going to school you see a magic show going on. Your friend Subhash insists you to see that. What will you do?
(1) Leaving Subhash there, you will go to school.
(2) Take along Subhash to school.
(3) Tell Subhash the importance of studies and ask him to control the temptation for magic show.
(4) Complain to his parents that instead of going to school he keeps watching magic show.

SPACE FOR ROUGH WORK

SPACE FOR ROUGH WORK